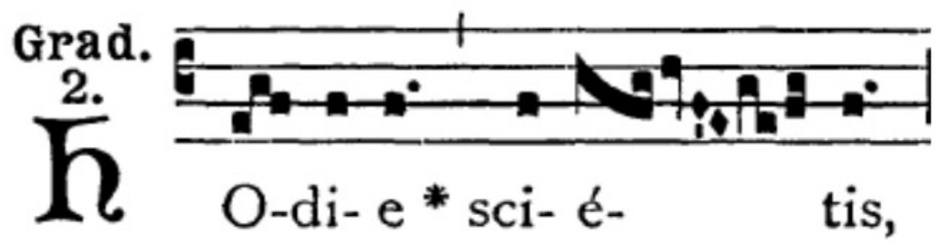

6	Quelles sont les 5 premières notes de ce graduel ?

a) Do – Mi – Ré – Ré – Ré
b) Fa – La – Sol – Sol – Sol
c) Sol – Si – La – La – La
d) La – Do – Si – Si – Si

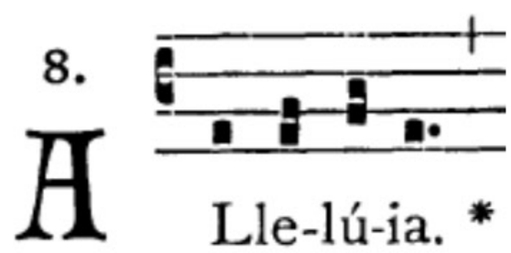

7	Quel est le mode de cet alléluia ?

a) Mode I.
b) Mode II.
c) Mode VI.
d) Mode VIII.

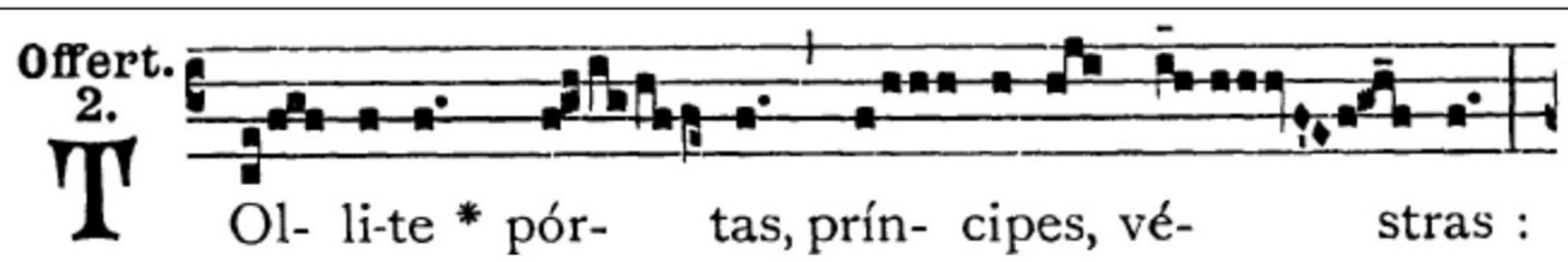

8	Qu'indiquent les points à côté des notes et les traits horizontaux au-dessus des notes dans cette antienne de l'offertoire selon la méthode traditionnelle de Solesmes ?

a) Ils indiquent que ces notes doivent être plus rapides.
b) Ils indiquent que ces notes doivent être plus longues.
c) Ils indiquent que ces notes doivent être plus aiguës.

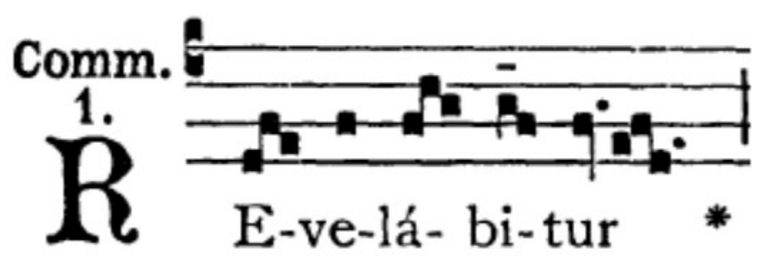

9	Quel est le mode de cette antienne de la communion ?

a) Mode I.
b) Mode II.
c) Mode VI.
d) Mode VIII.